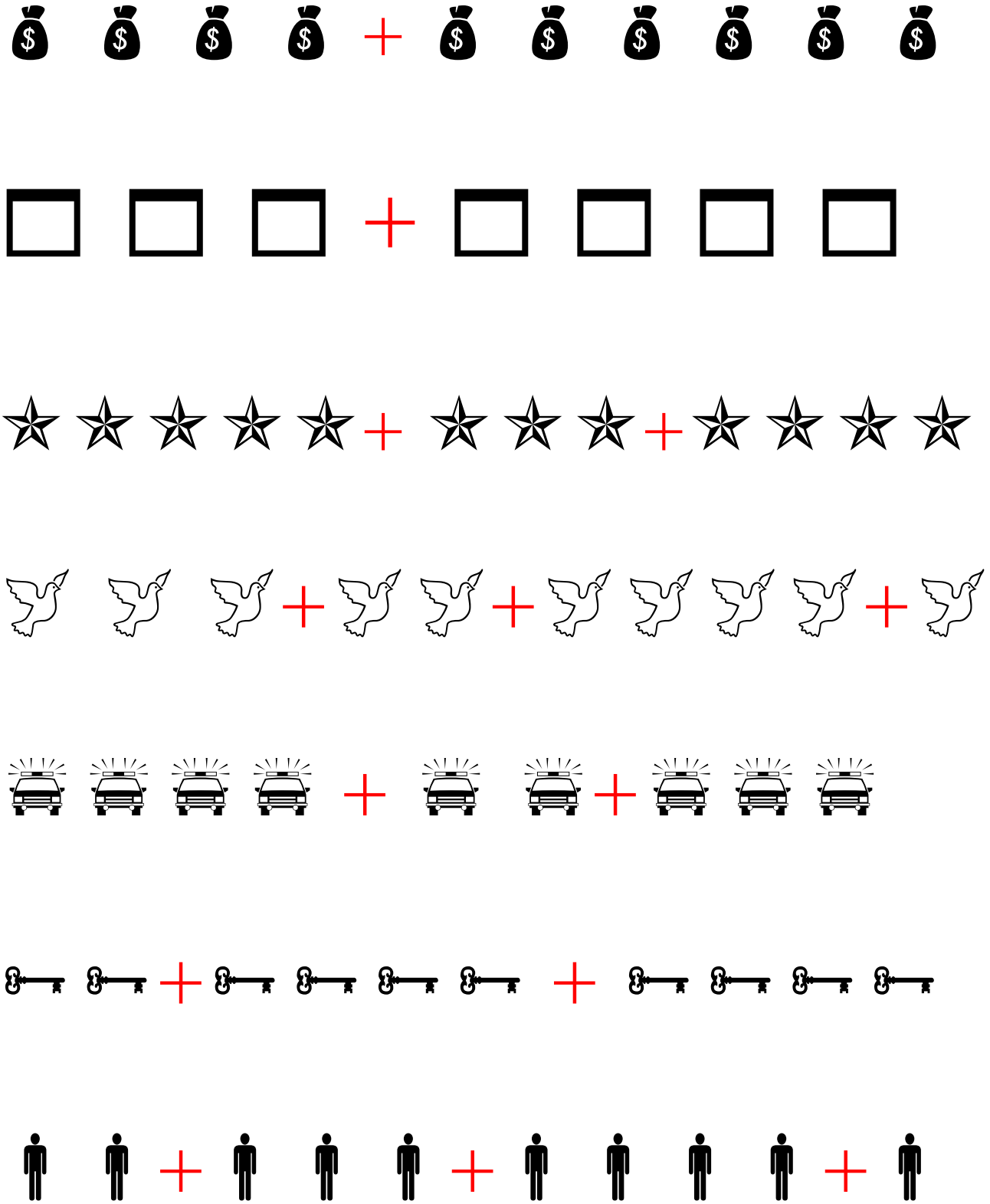

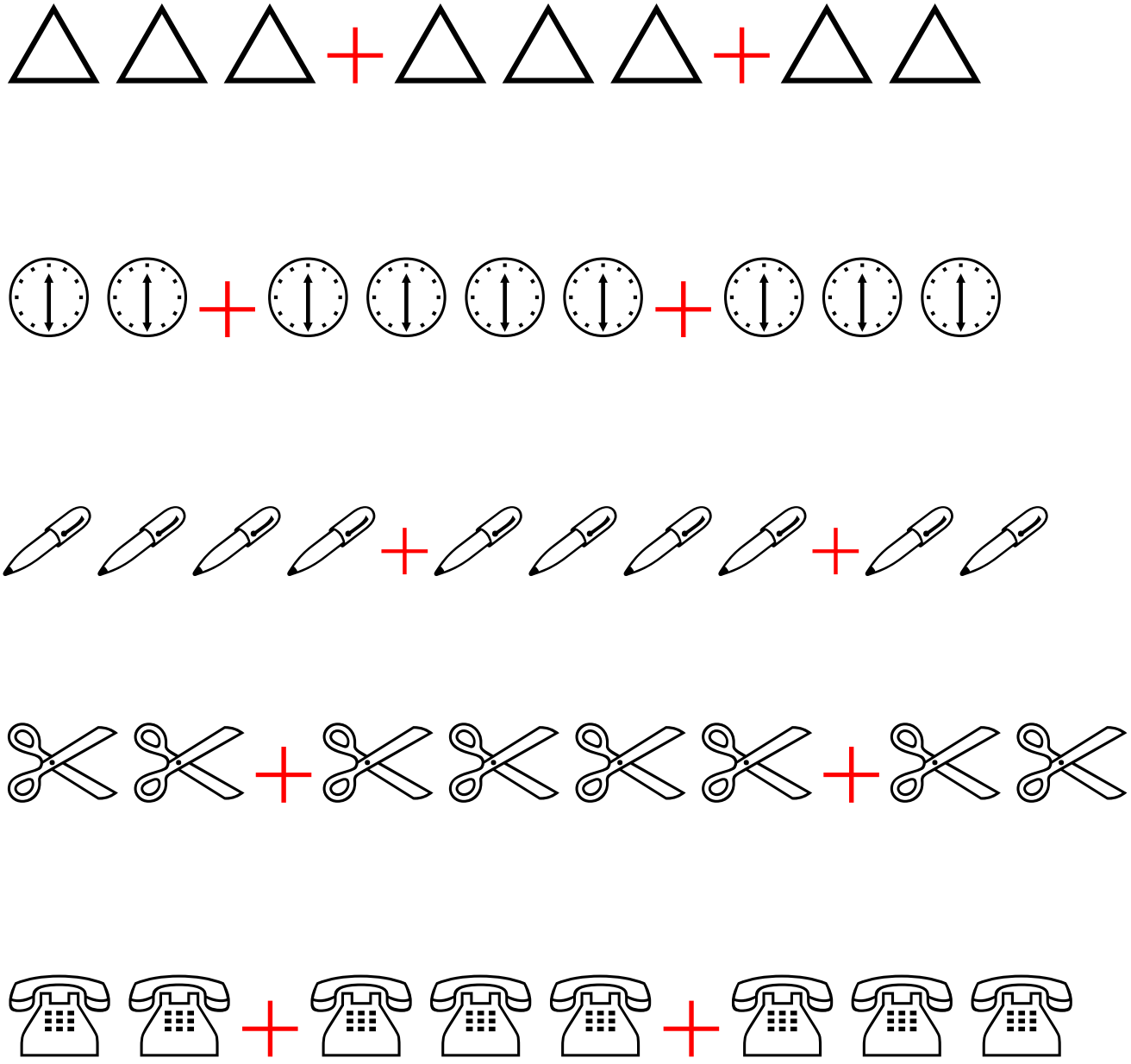

Γράψε τις μαθηματικές προσθέσεις και βρες το άθροισμα

<u>Διάλεξε ένα από τα πιο πάνω και γράψε ένα πρόβλημα</u>

_____

_____

_____

_____